Teoretické řešení střech – předlohy

Příklad č. __: Narýsujte průmět zastřešení objektu rovinami konstantního spádu s okapovými hranami v jedné rovině a s případnými zakázanými okapy.

(a)

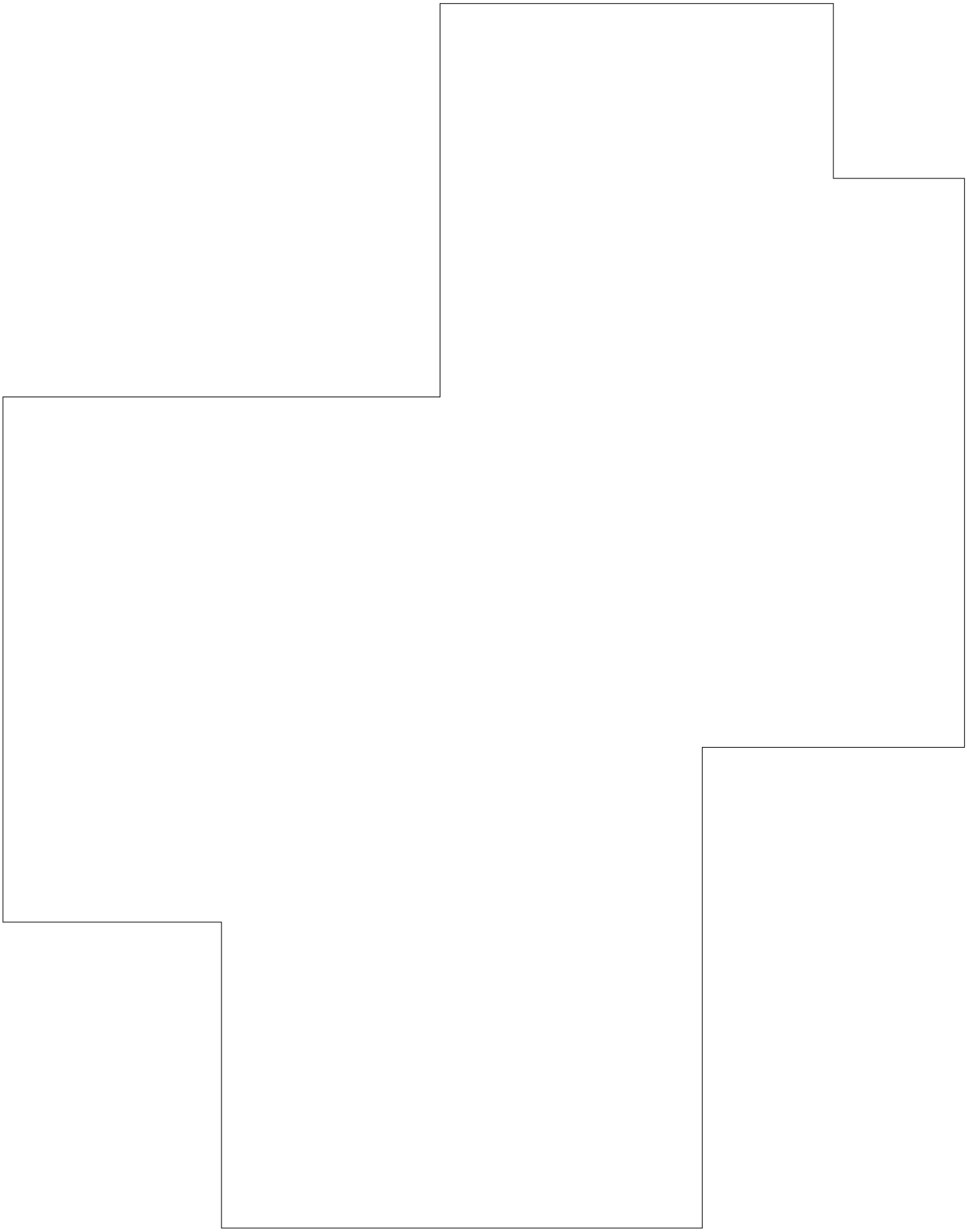

(b)

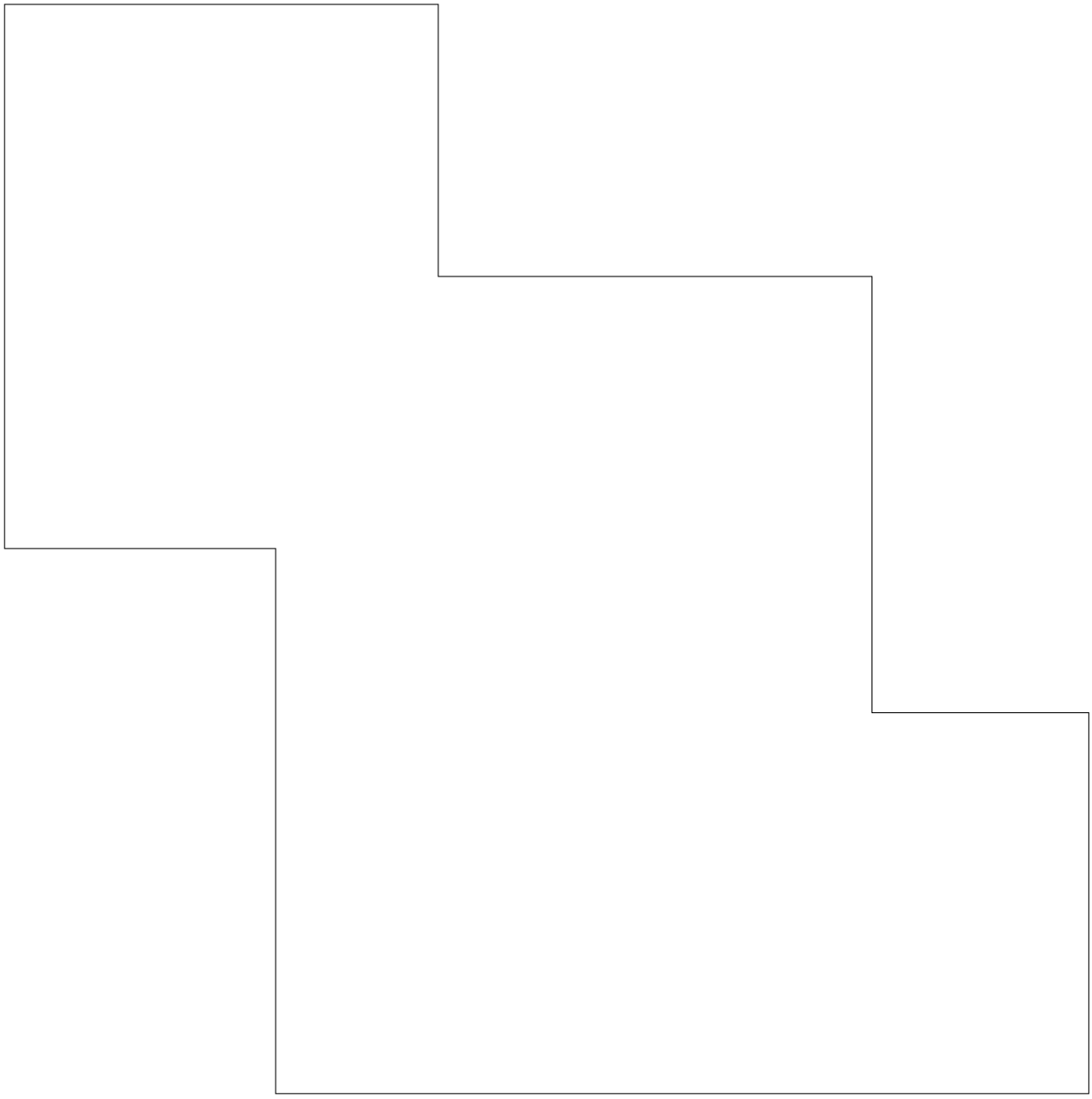

(c)

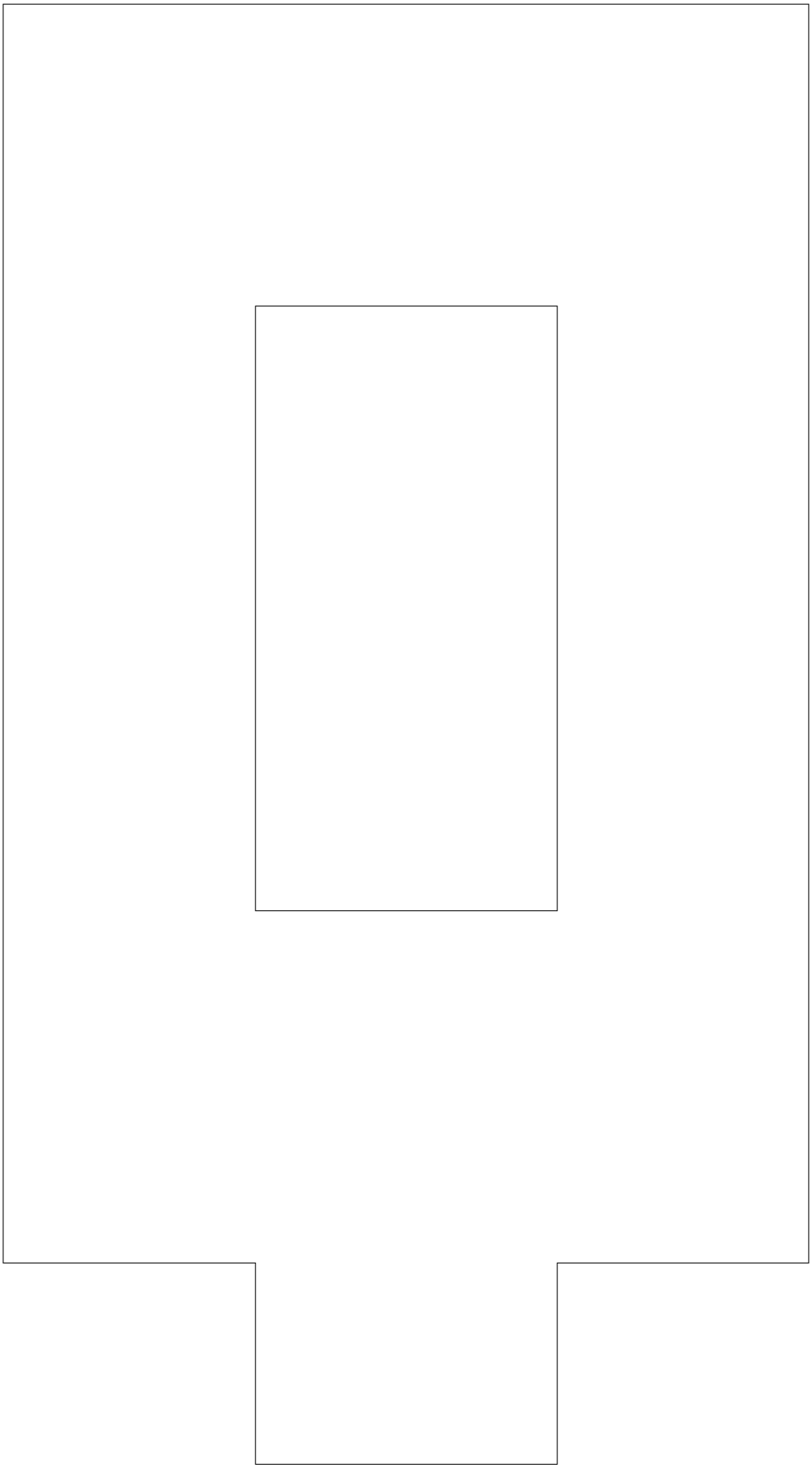

(d)

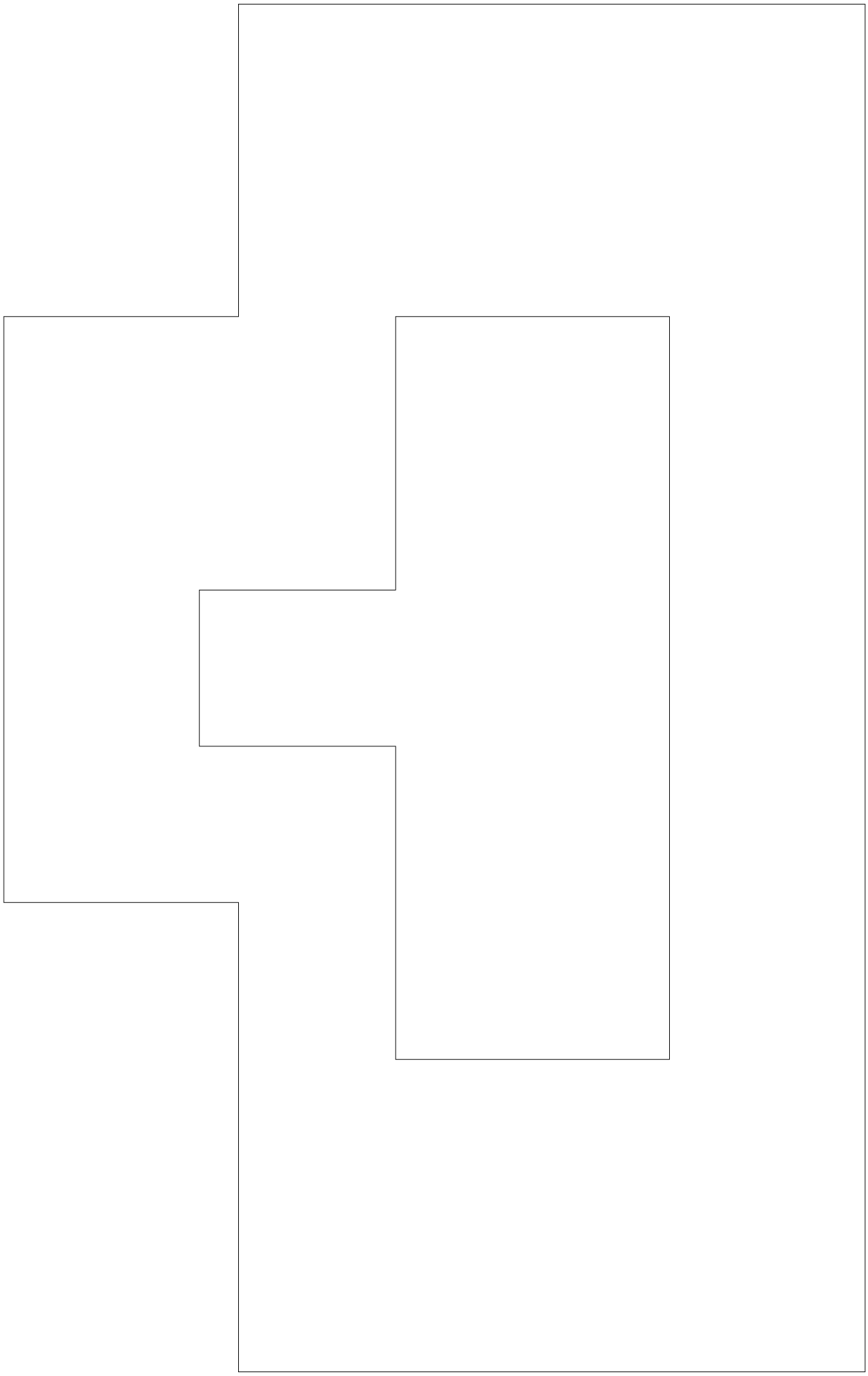

(e)

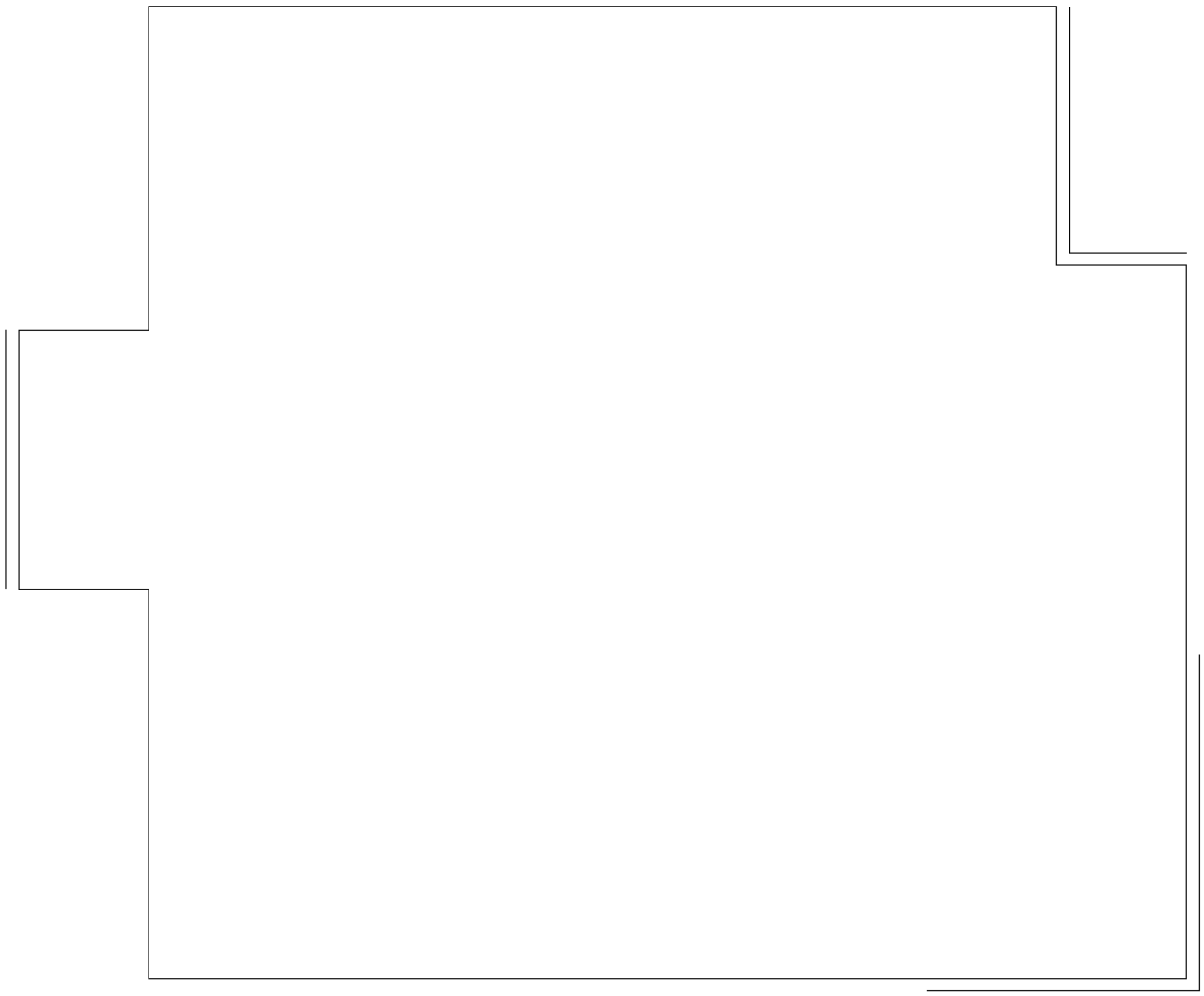

(f)

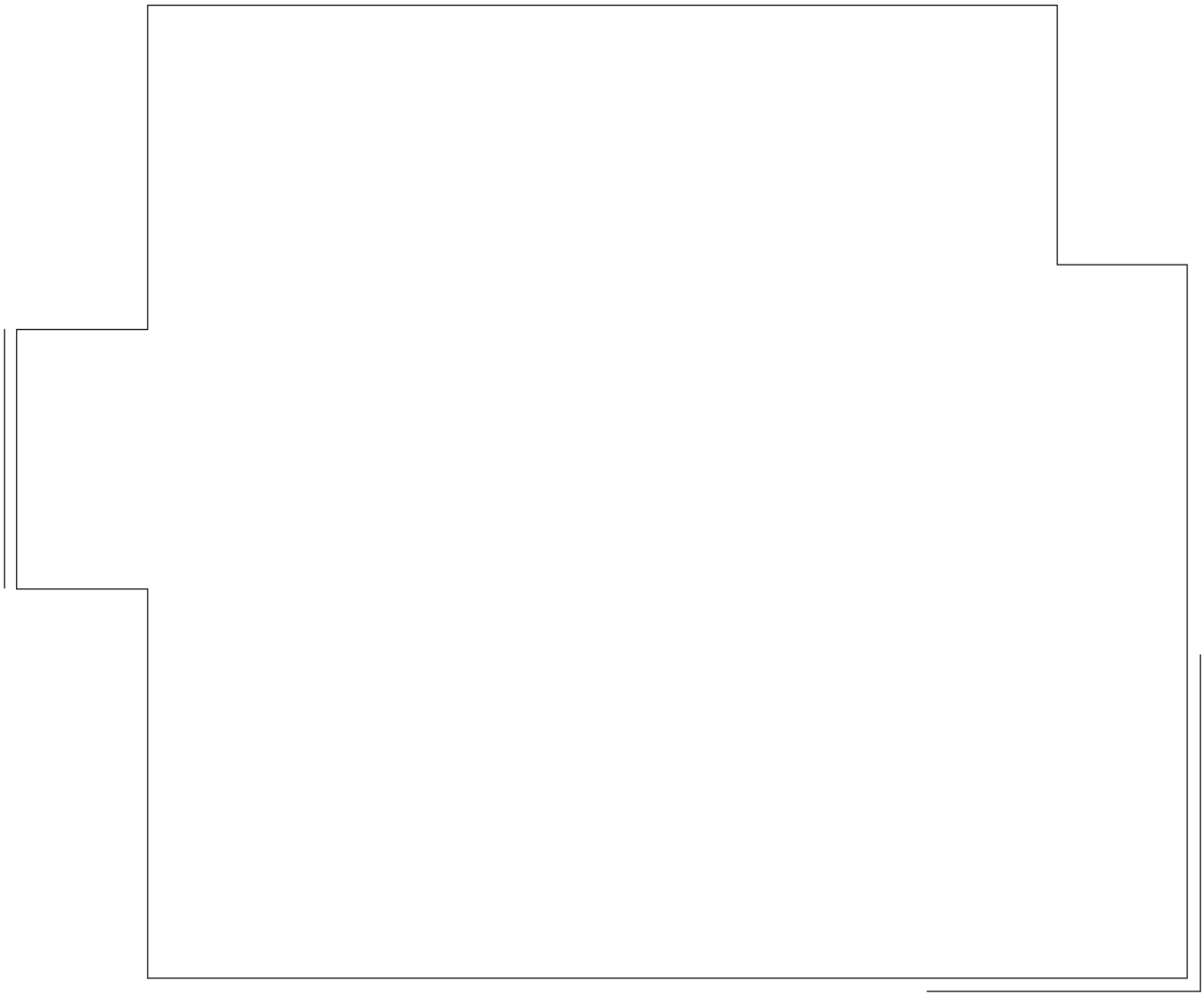

(g)

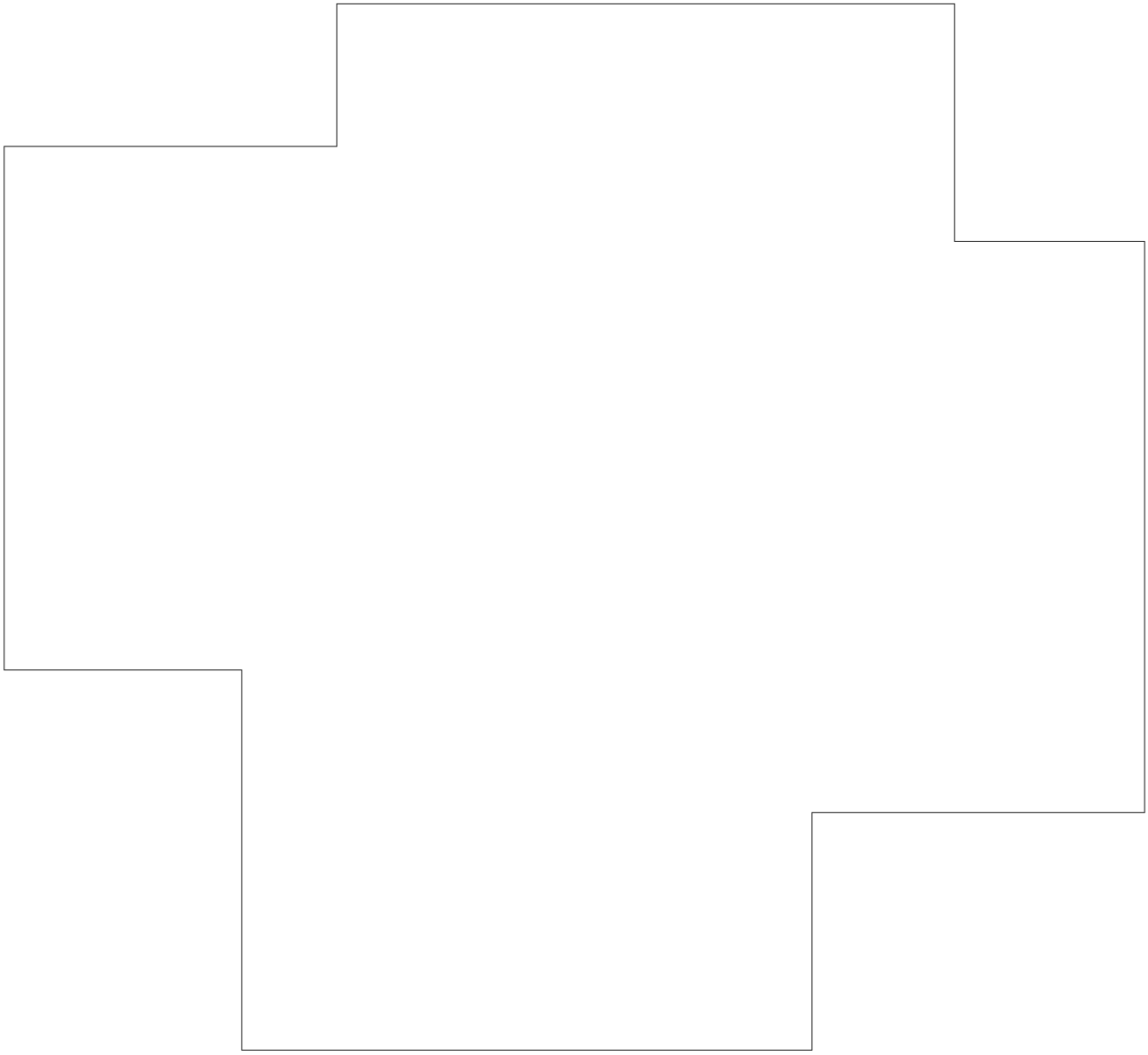

(h)

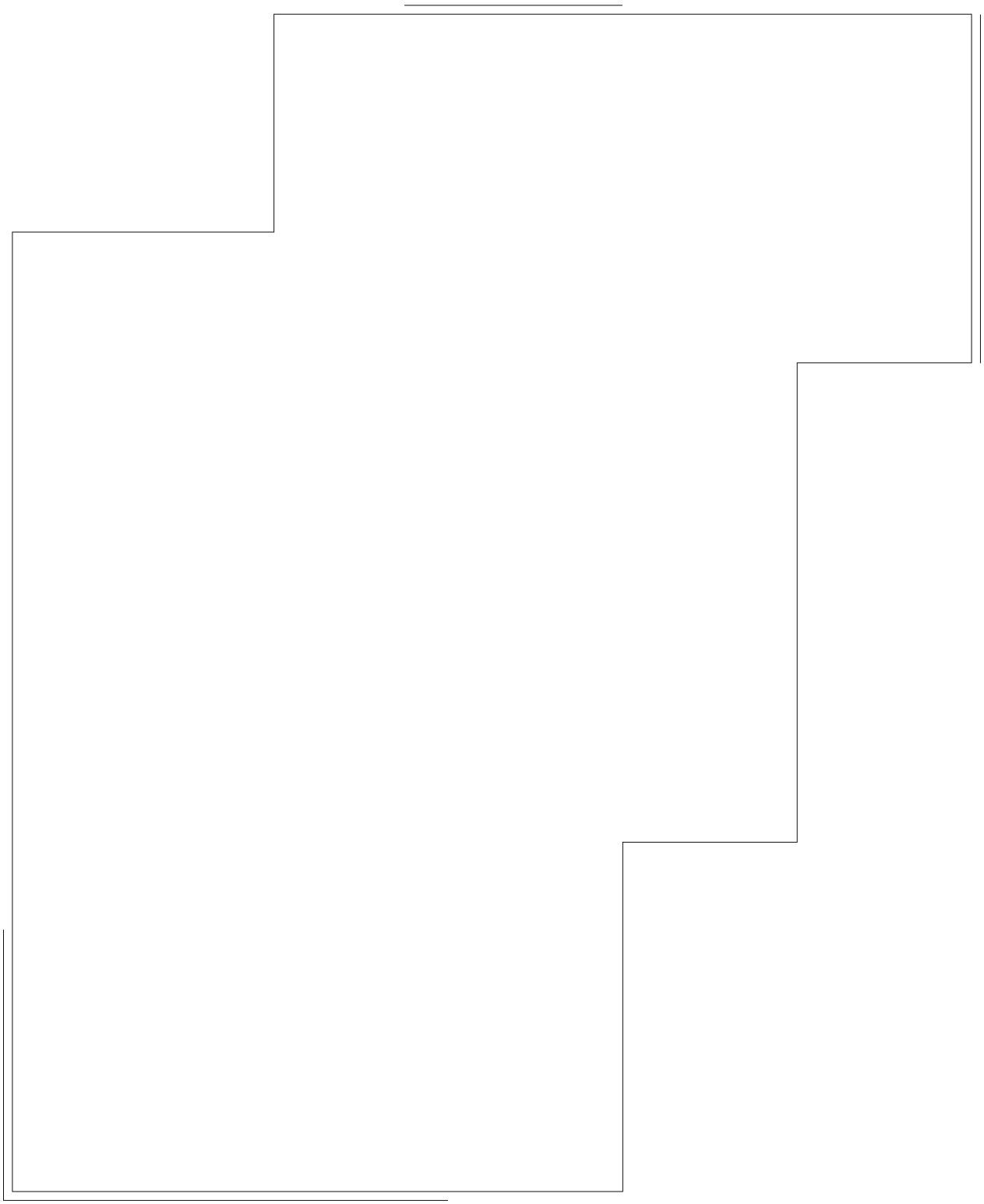

(i)

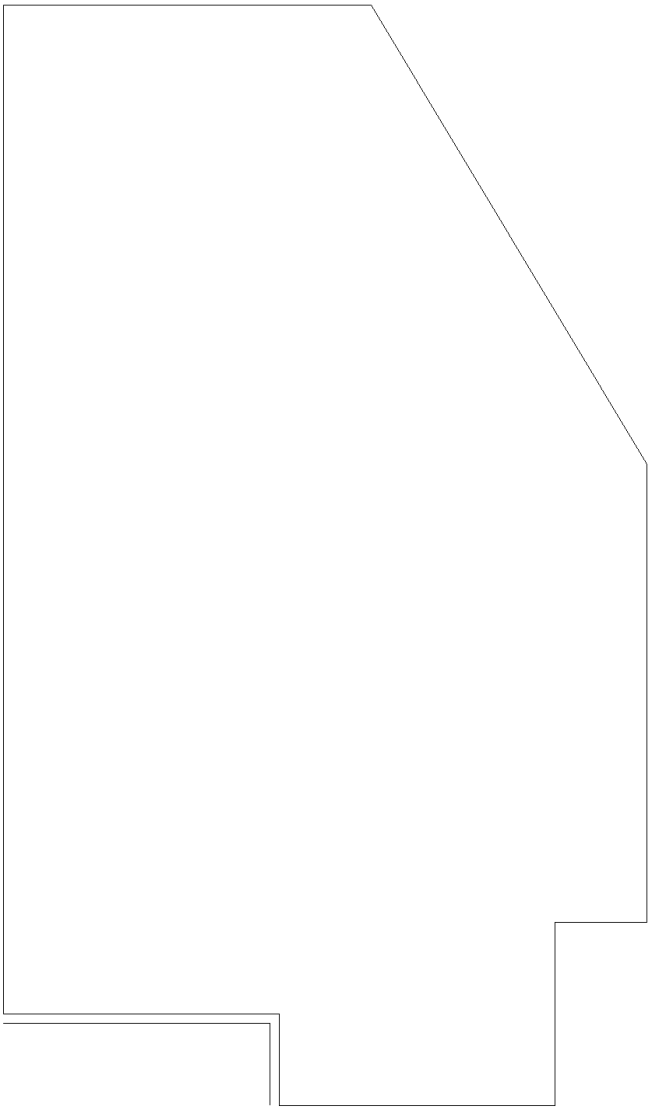

(j)

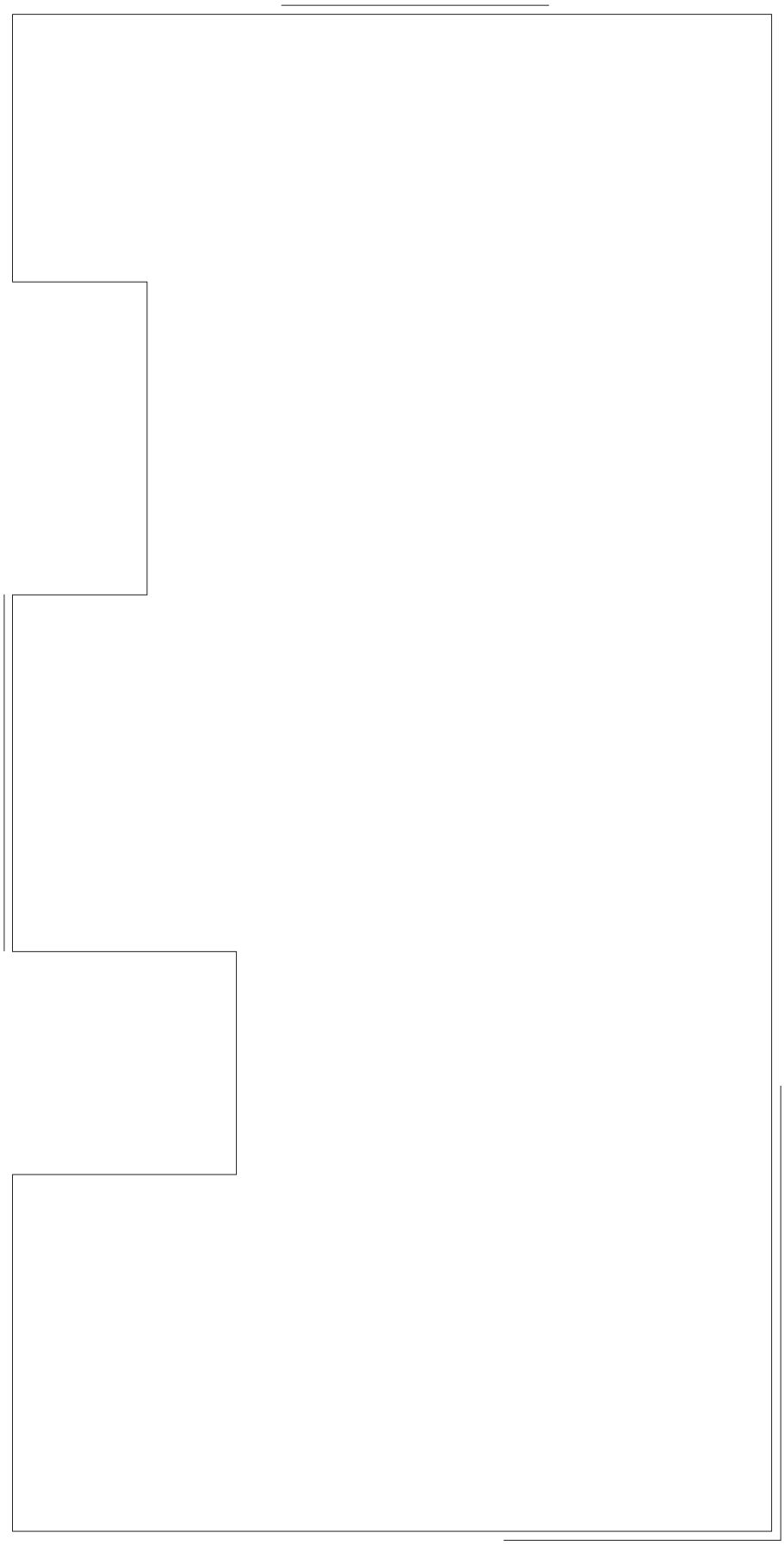

Příklad č. __: Narýsujte průmět zastřešení objektu rovinami konstantního spádu s okapovými hranami v jedné rovině, se zakázanými okapy po celém obvodu střechy a s danými svody.

(a)

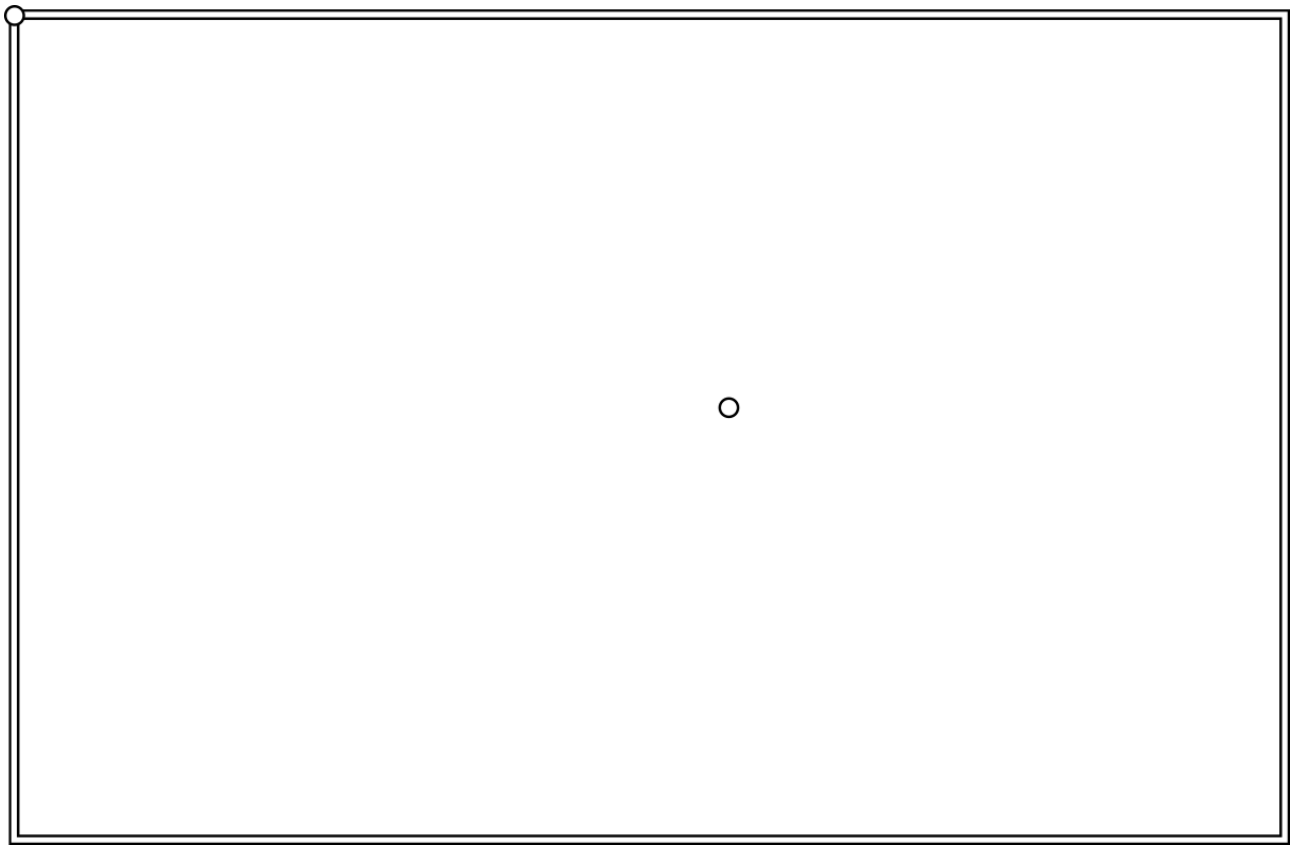

(b)

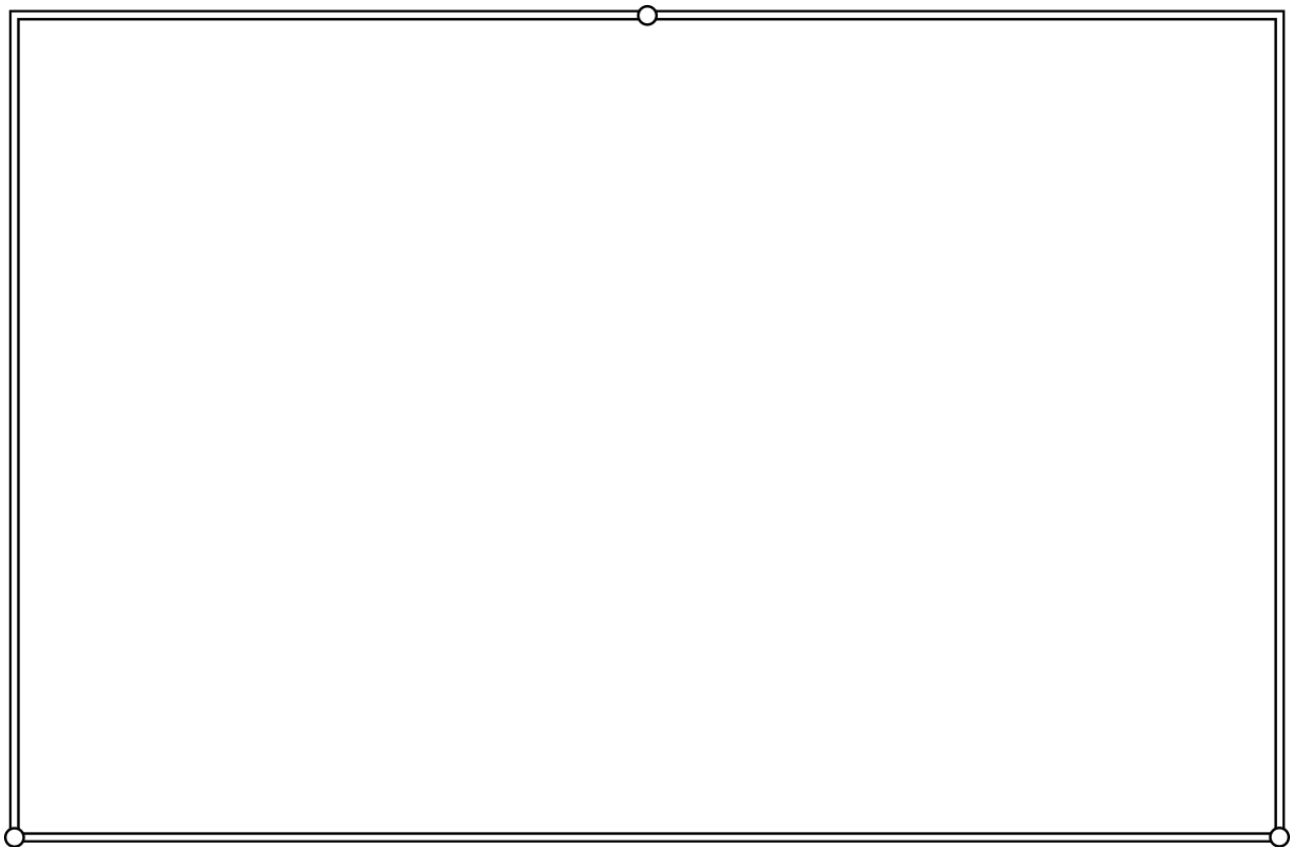

(c)

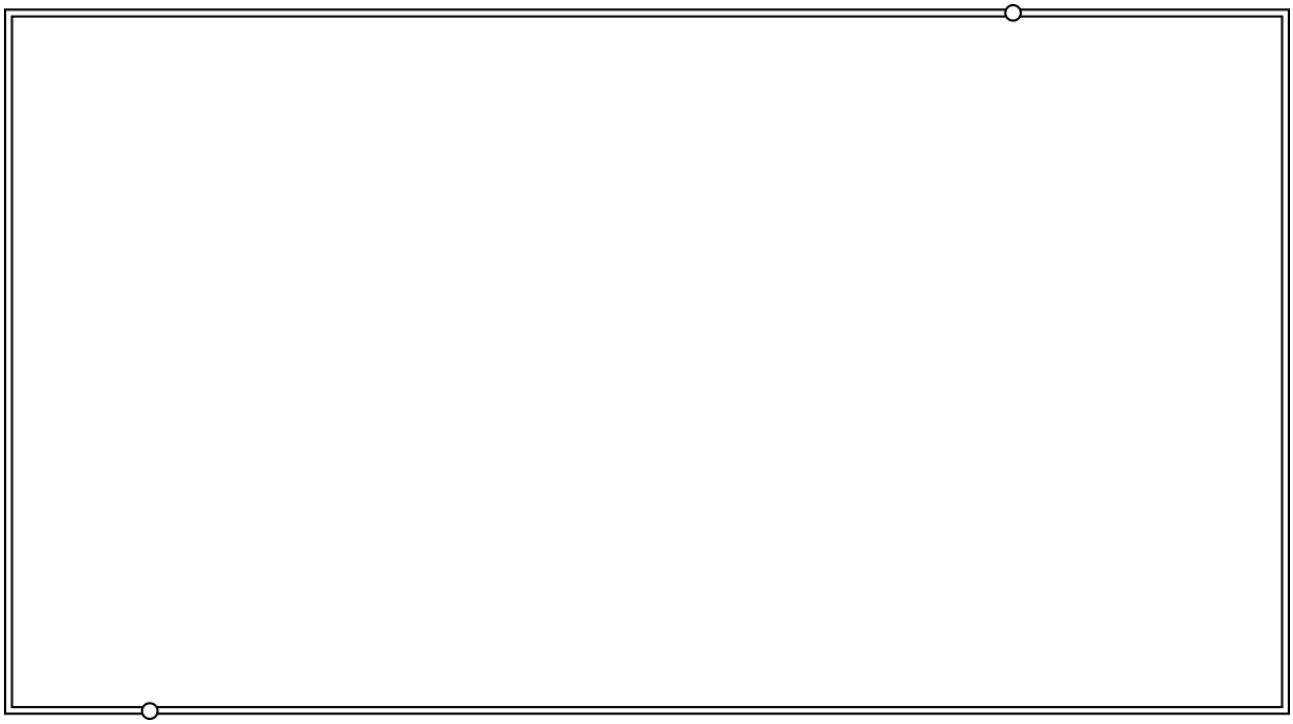

(d)

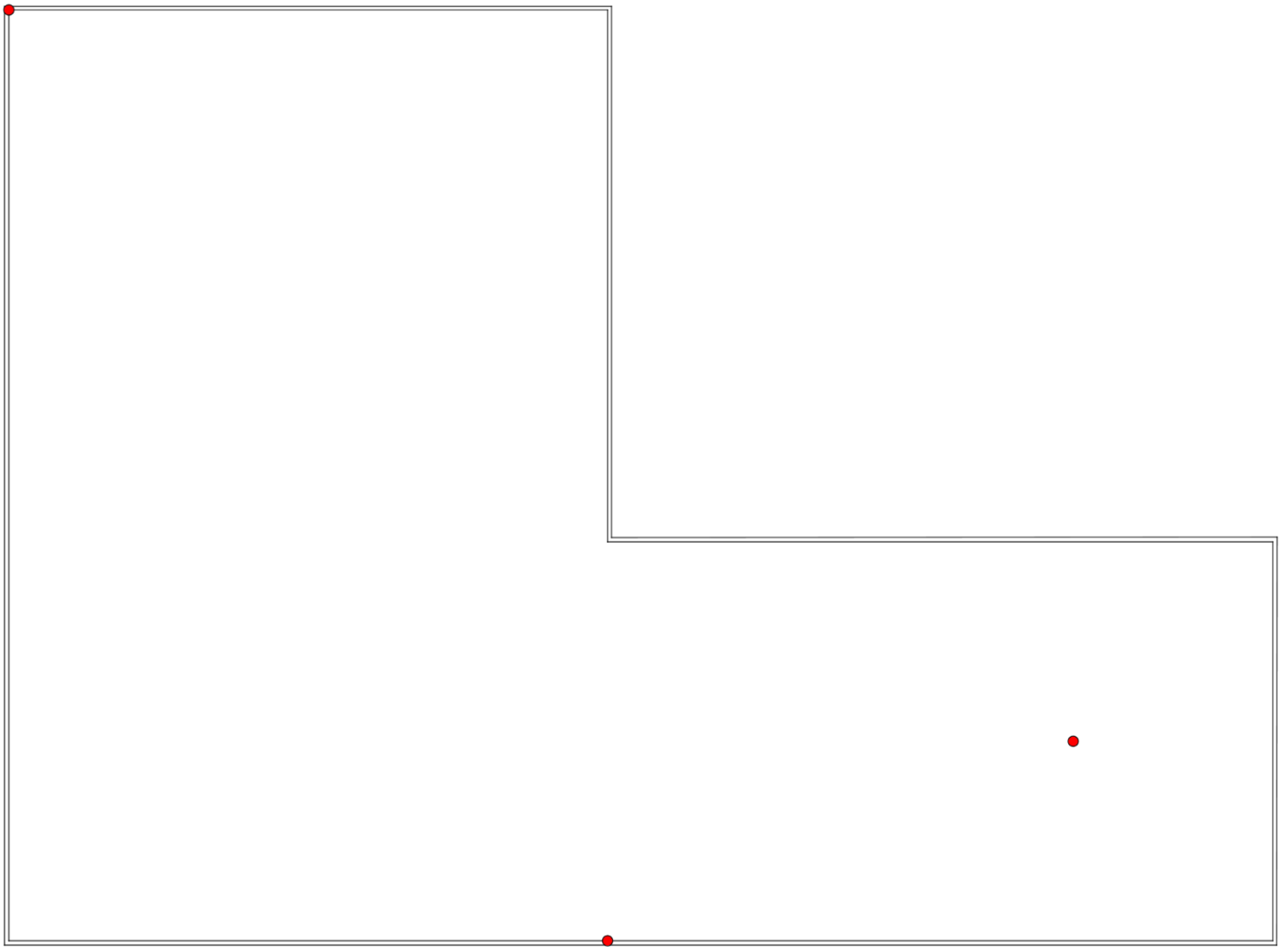

(e)

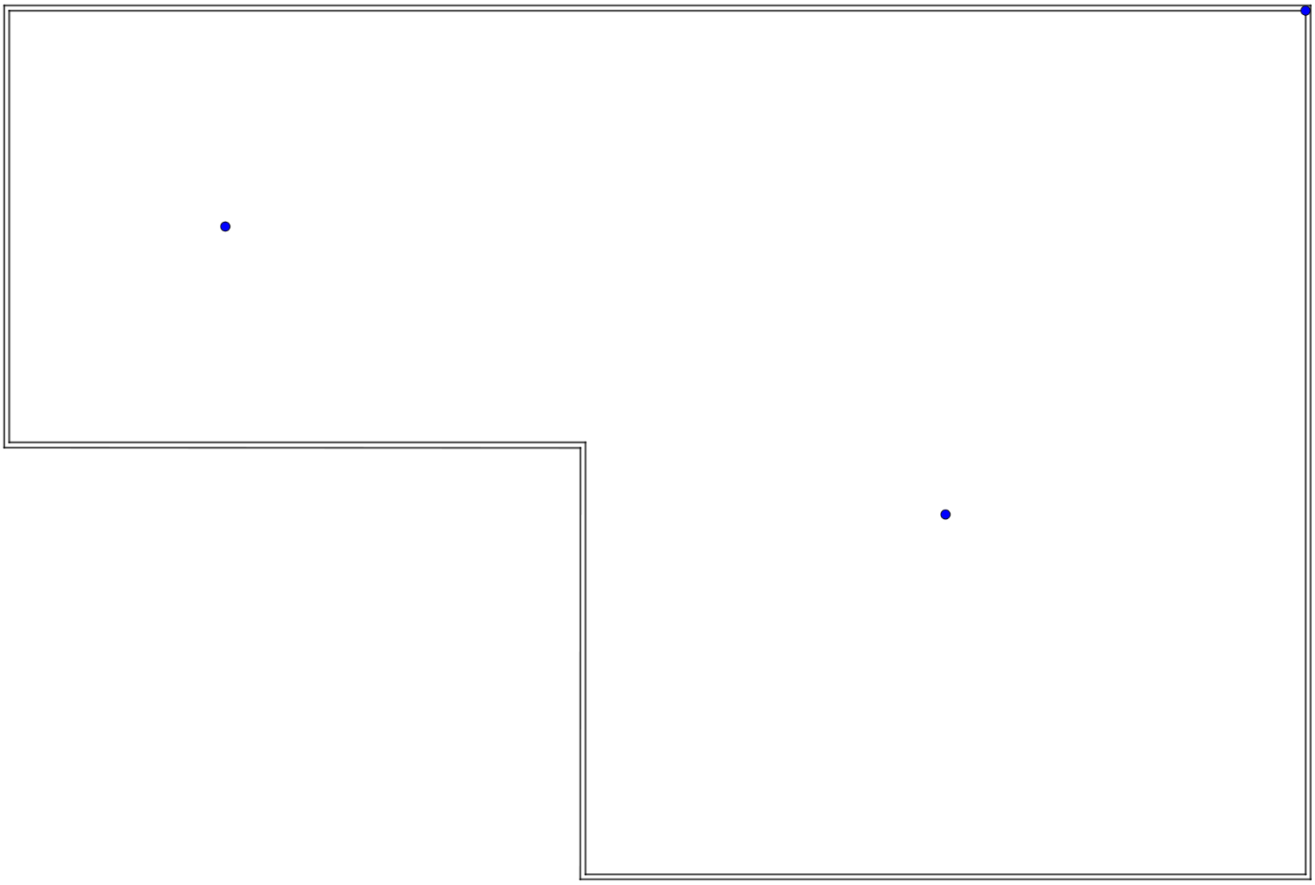

(f)

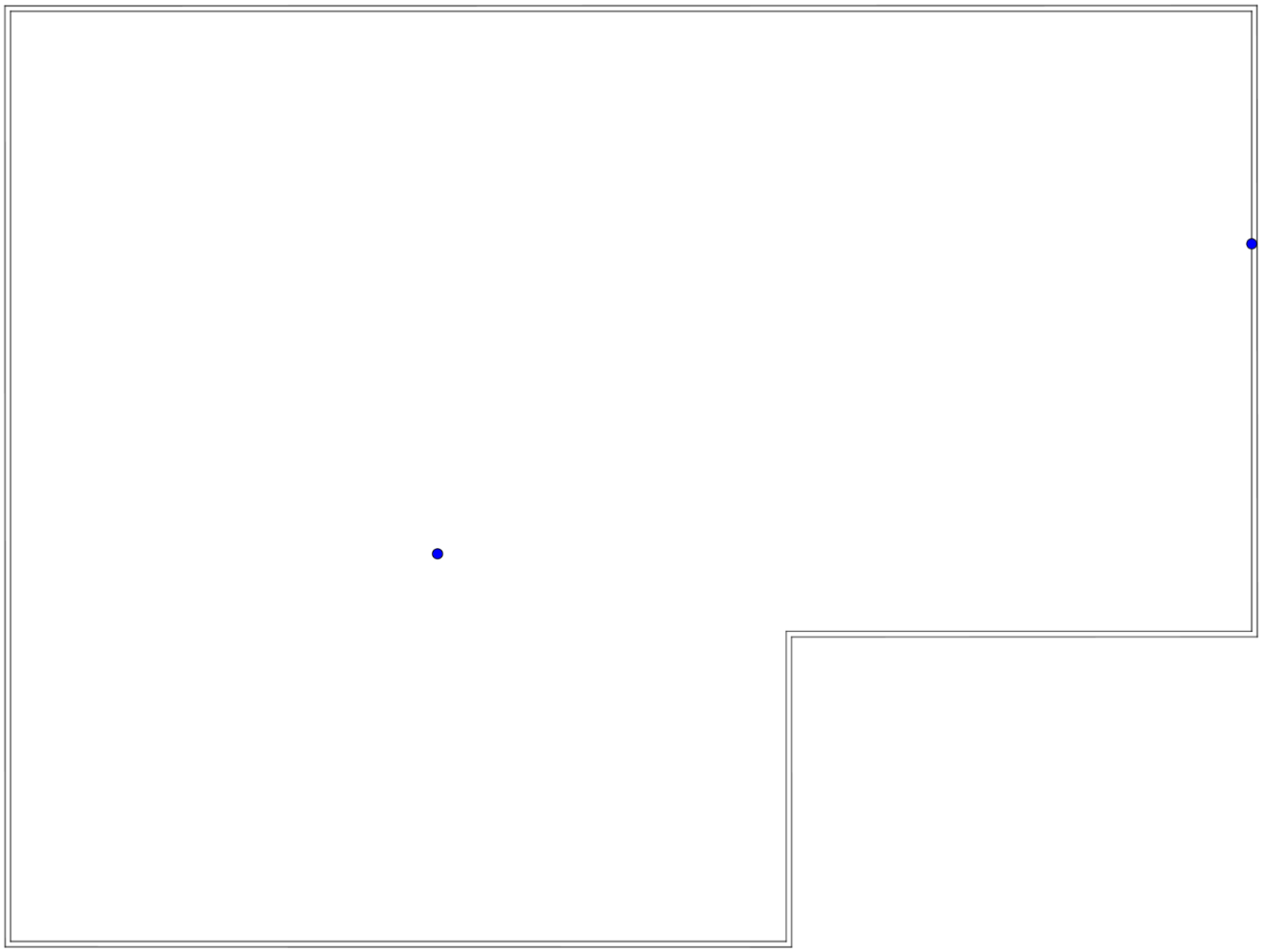